OMNIBUS MATEMATYCZNY
ZESTAW III
dla dzieci z oddziałów zerowych

Drogi Rodzicu,
przeczytaj swojemu dziecku polecenie i treść zadania, ale nad rozwiązaniem niech pomyśli samodzielnie.

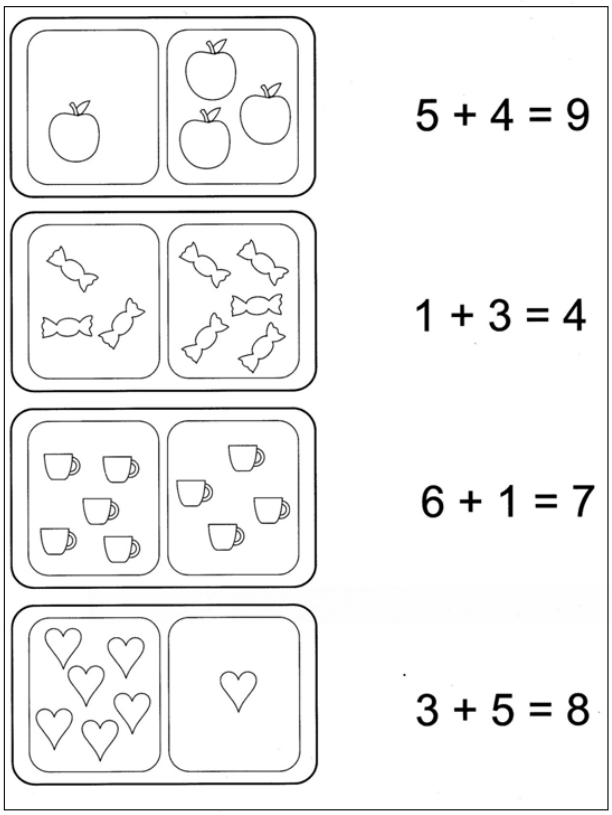

Zad. 1. (3 pkt.)

Połącz działanie z odpowiednim obrazkiem.

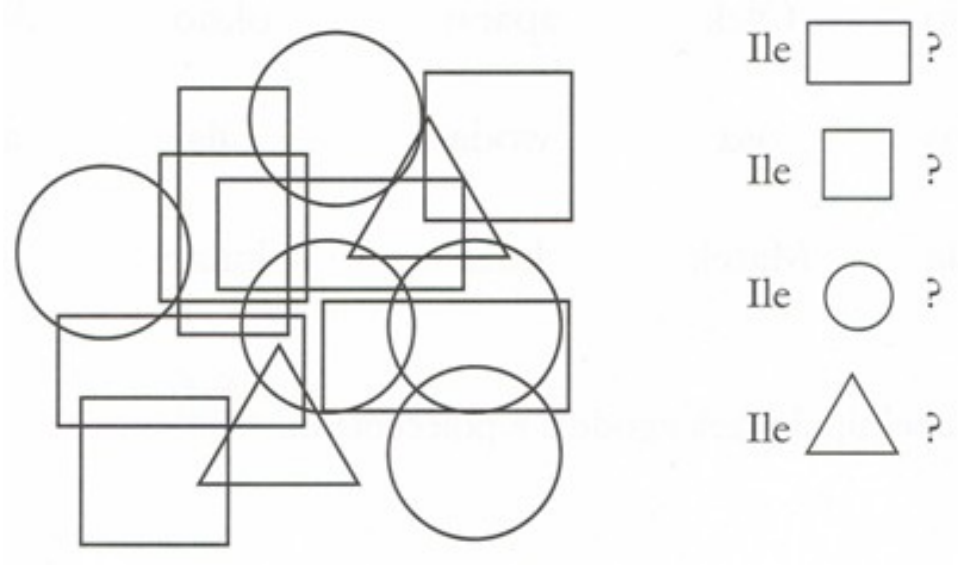

Zad. 2 (4 pkt.)

Policz ile kół, prostokątów, trójkątów i kwadratów znajduje się na rysunku?
Narysuj obok figur odpowiednią liczbę kresek.

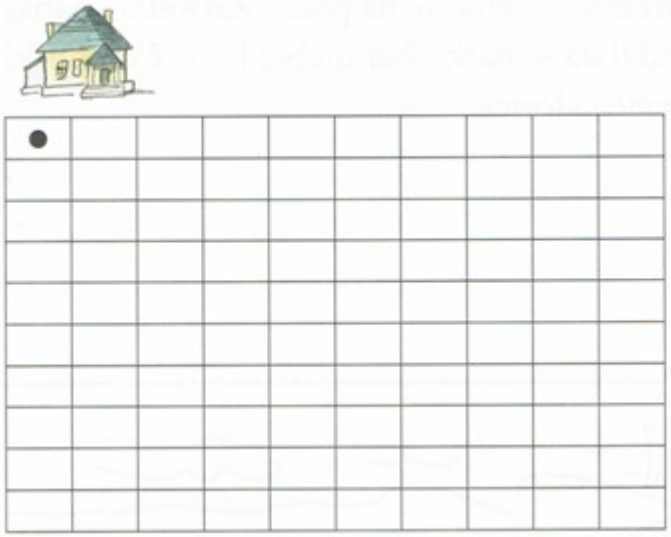

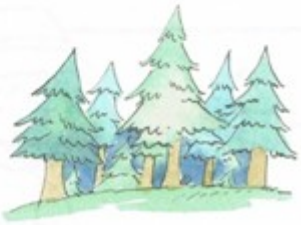

Zad. 3 (5 pkt.)
Tomek idzie drogą z domu do lasu. Poruszaj się według instrukcji umieszczonej obok planu. Zaznacz, gdzie jest las.

2 kroki w prawo,
3 w dół, 4 w prawo,
2 w górę, 1 w lewo,
1 w górę, 3 w prawo,
5 w dół, 3 w lewo,
3 w dół, 3 w prawo,
1 w dół, 1 w prawo.

Termin nadsyłania prac: 24 marca 2018 r.